ANNEXES

Annexe : Exercice 3 (écritures chiffrées)

1	2	3	4	5
6	7	8	9	0

7	4	6	2	8
9	0	3	1	5

Annexe : Exercice 5 (problèmes)

Histoire n° 1 :

Jean a 4 cerises. Il en mage 2.
Combien de cerises lui reste-t-il ?

Histoire n° 2 :

Sophie a 5 cerises. Elle en perd 3.
Combien de cerises lui reste-t-il ?

Histoire n° 3 :

Caroline a 2 livres. Son père lui donne 4 nouveaux livres.
Combien de livres a-t-elle en tout ?

Histoire n° 4 :

Pierre a des billes.
Il en gagne 3 à la récréation.
Maintenant il en a 6.
Combien Pierre avait-il de billes avant la récréation ?

Histoire n° 5 :

7 oiseaux sont posés sur le mur.
Des oiseaux s'envolent et il en reste 3 sur le mur.
Combien d'oiseaux se sont envolés ?

Histoire n° 6 :

Julie a des œufs dans son panier.
Elle en casse 2.
Maintenant, il lui en a 3.
Combien Julie avait-il d'œufs dans son panier avant d'en casser ?

Annexe : EXERCICE 7 (formes variées)

Exercice : 7 A

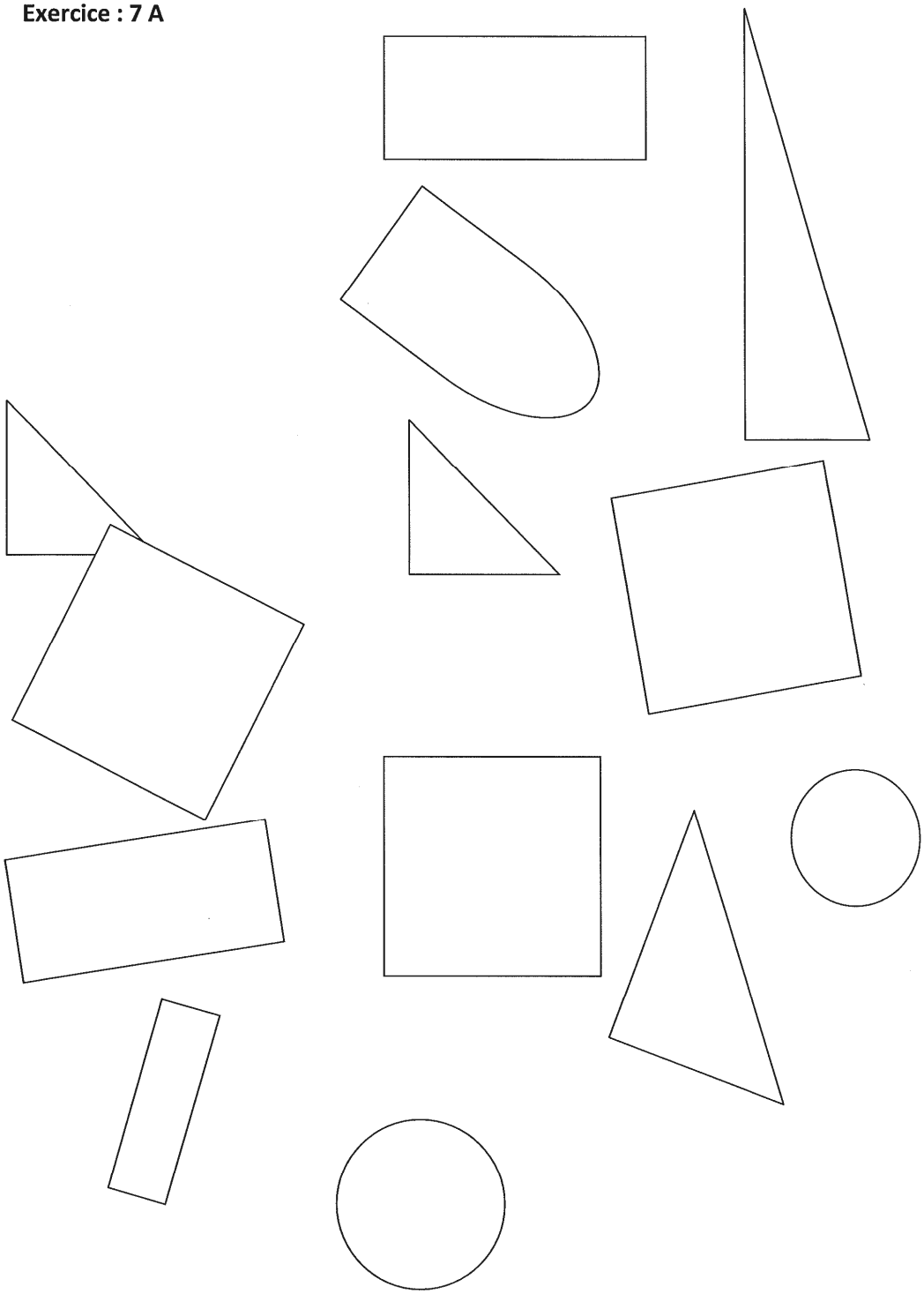

Exercice : 7B **Cartes à découper**

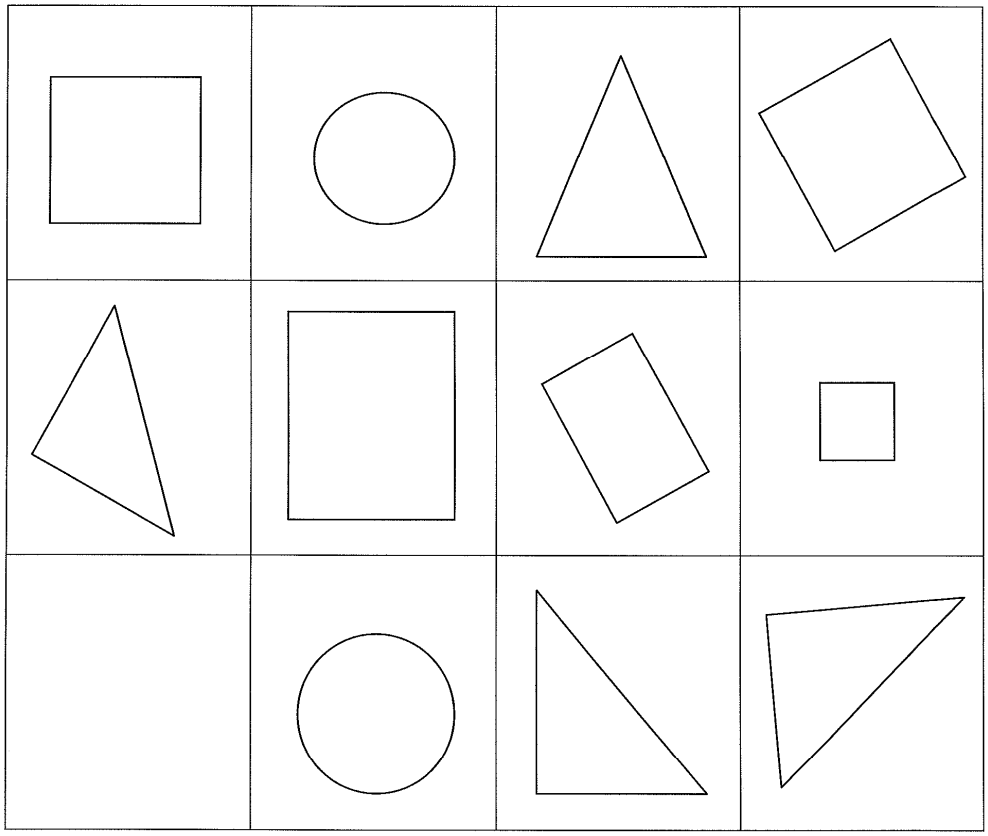

Annexe : EXERCICE 8 (tangram modèles)

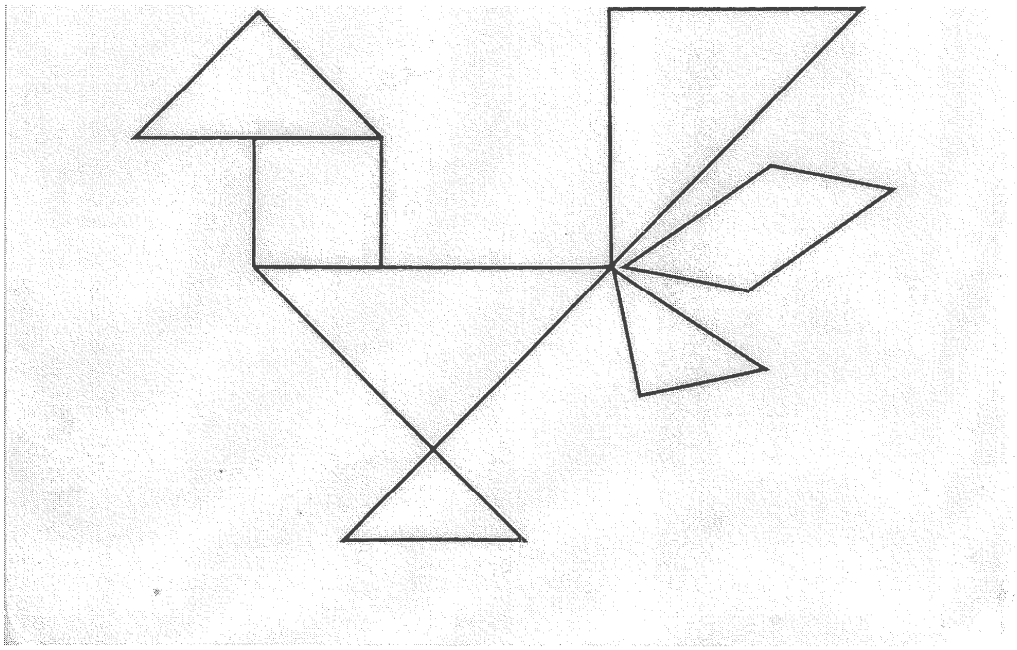

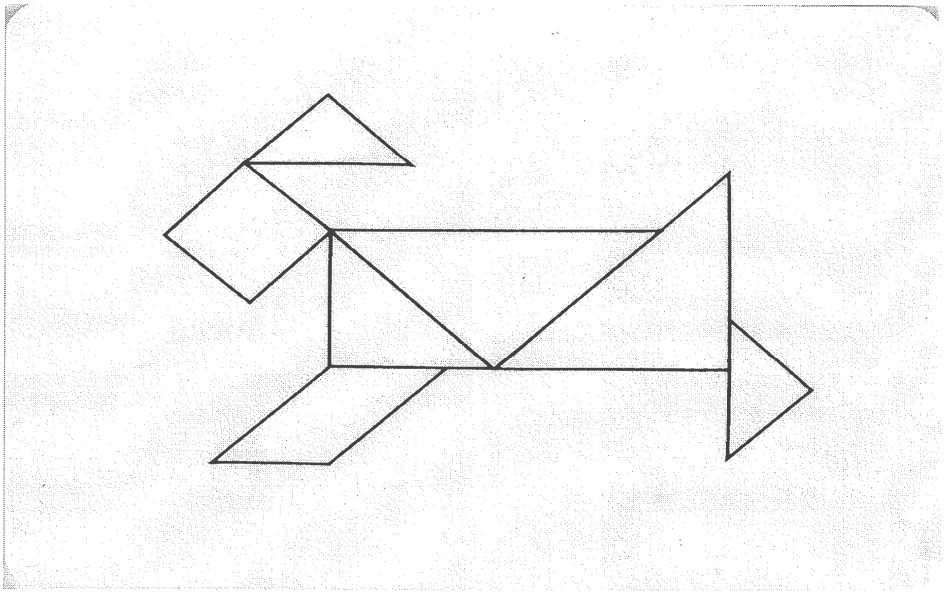

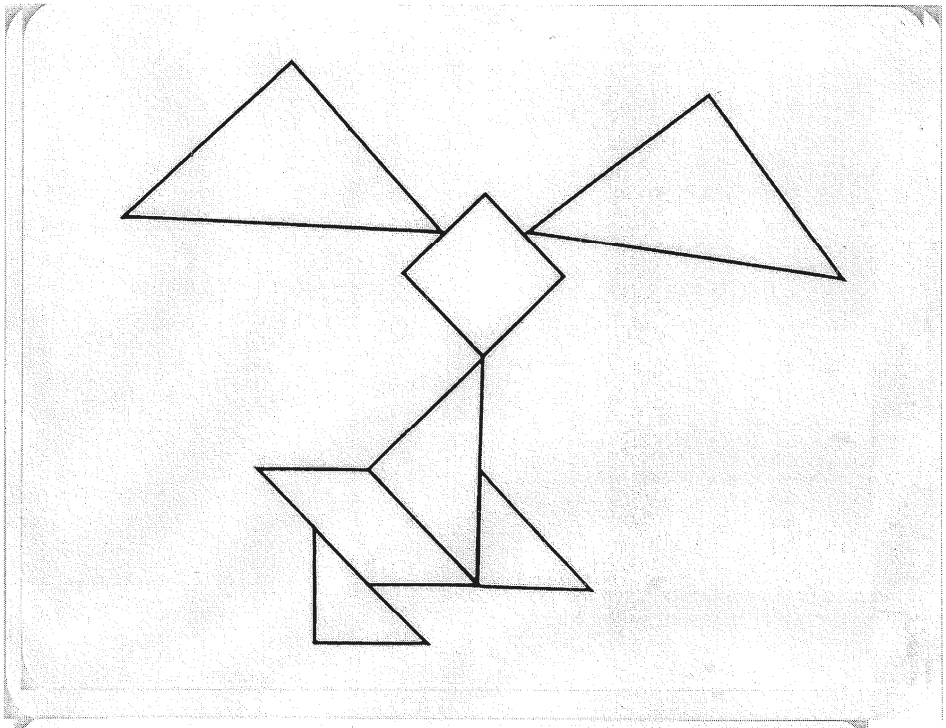

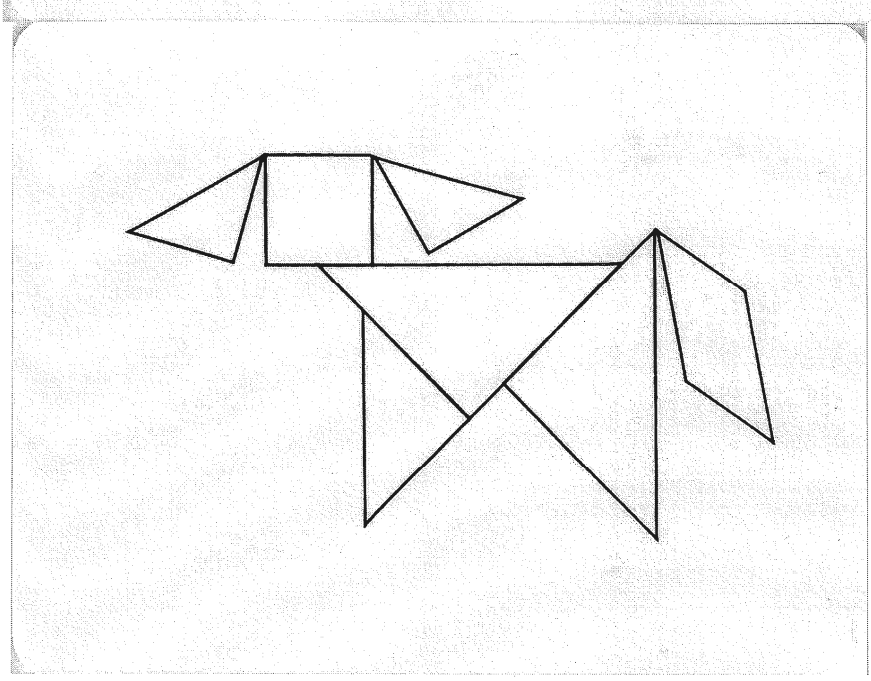

Tangram : gabarits

NB: Ces gabarits correspondent aux modèles présentés. Tout autre gabarit peut être utilisé avec d'autres modèles à la même échelle pour que la superposition soit possible.

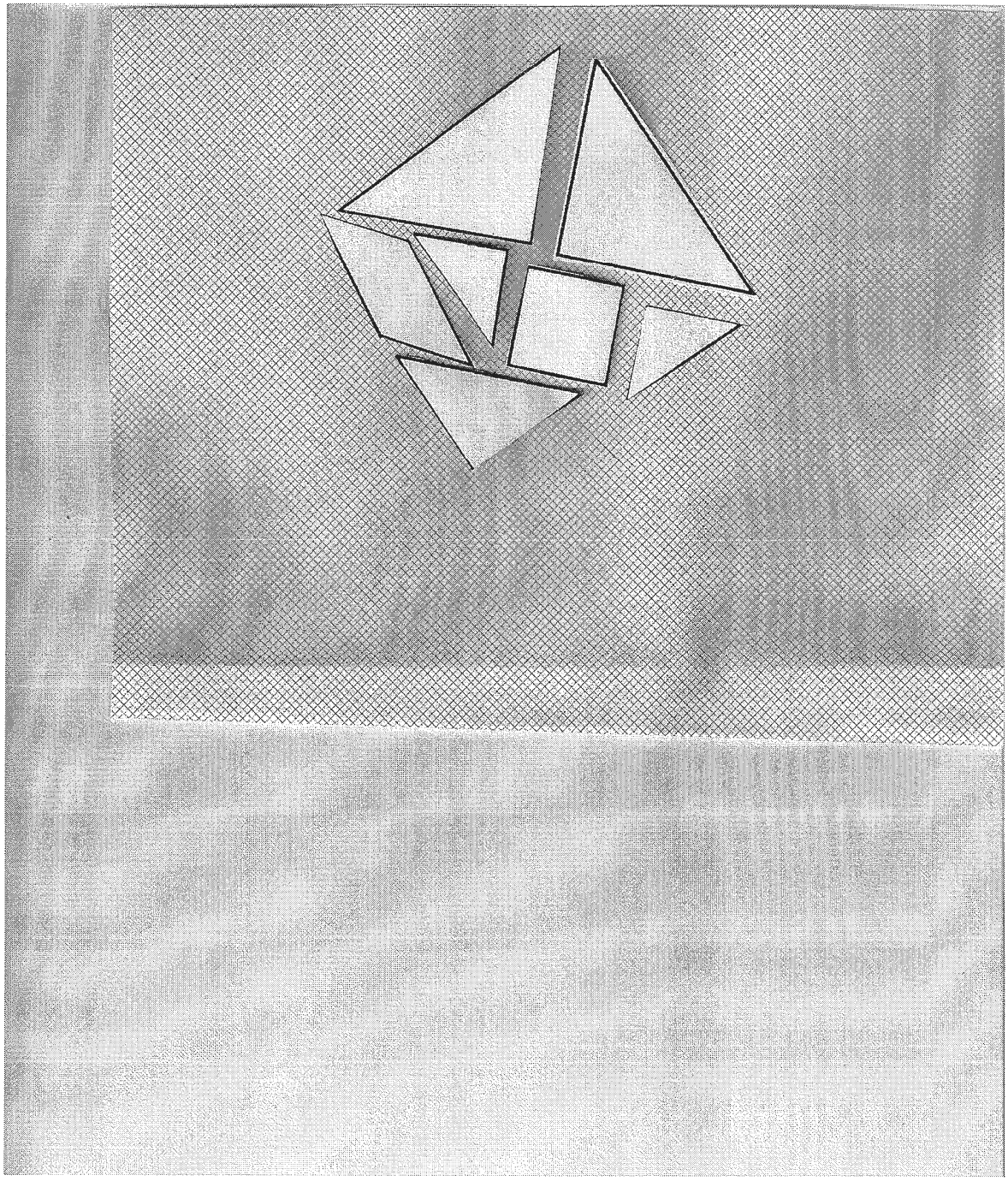

Annexe : EXERCICE 11 (tableau à double entrée)

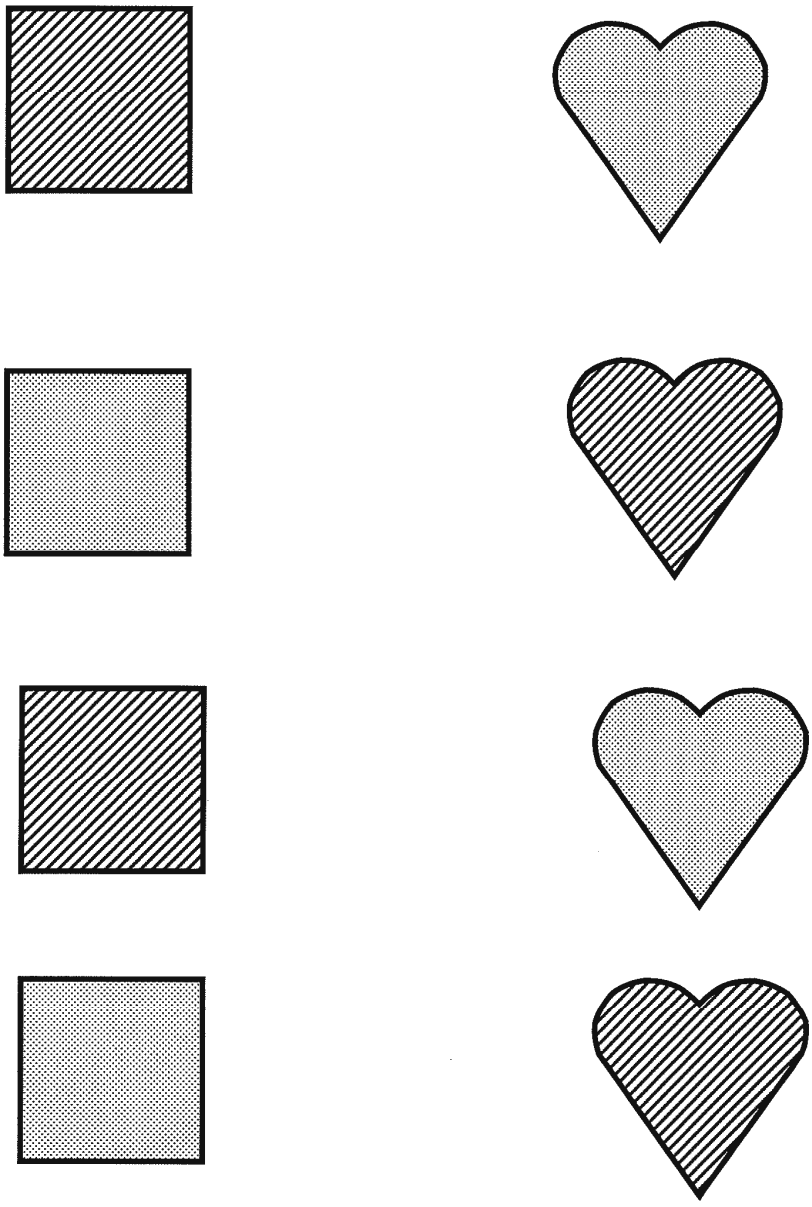